Terminale Spécialité Physique-Chimie	Thème : Constitution et transformations de la matière	M.KUNST-MEDICA

Chapitre 19 : Évolution temporelle d'une transformation nucléaire

Feuille d'évaluation à rendre obligatoirement avec la copie

Activité documentaire n°19.1 : La vallée de la stabilité

Questions		Compétence visée	Niveaux validés				Points attribués
			A	B	C	D	
Appel n°1		S'approprier (1,2,3,4,					/2
Appel n°2		Réaliser (5)					/1
		Réaliser (6)					/1
		Réaliser (7)					/1
Appel n°3		Réaliser (8)					/1,5
Appel n°4		Analyser (9)					/2
Appel n°5		Communiquer (10, 11)					/1
Devoir global	Rendre compte à l'écrit en utilisant un vocabulaire scientifique adapté et présenter son travail sous une forme appropriée et être vigilant vis-à-vis de l'orthographe	Communiquer					/0,25
Total 1 :	**Remarques :**		**/9,75**				

Notation individuelle :

CLASSE :	Numéro de paillasse :	Élève n° 1 :	Élève n° 2 :	Élève n° 3 :
.....	.....	....	....	....

Activité	Capacités attendues	Compétence visée	Points attribués	Signatures	Points attribués	Signatures	Points attribués	Signatures
Séance en groupe	Travailler en équipe, partager des tâches, s'engager dans un dialogue constructif, respecter ses camarades, son professeur et les lieux de travail ...	Être autonome et faire preuve d'initiative	/0,25		/0,25		/0,25	
TOTAL 2			/0,25		/0,25		/0,25	
Total 1 + 2			/10		/10		/10	

De nombreux radio-isotopes sont utilisés en médecine pour diagnostiquer des maladies ou les traiter. Le choix de l'isotope dépend alors en partie de la nature de la désintégration.

Comment le diagramme (N, Z) permet de trouver un isotope d'un élément ainsi que la nature de sa désintégration ?

Document 1 : Vidéo : La vallée de la stabilité

Tout comprendre sur les briques essentielles qui structurent la matière (noyaux, neutrons et protons jusqu'aux quarks et gluons) et dont l'origine se trouve au cœur des étoiles et dans les premiers instants de l'Univers.

4 séquences : Vers la vallée de stabilité - Les creusets stellaires - Le noyau quantique - La structure des nucléons.

Production : Direction des sciences de la matière du CEA.

https://www.youtube.com/watch?v=VZHpAwSGYZE

Document 2 : Diagramme (N, Z) ou diagramme de Soddy

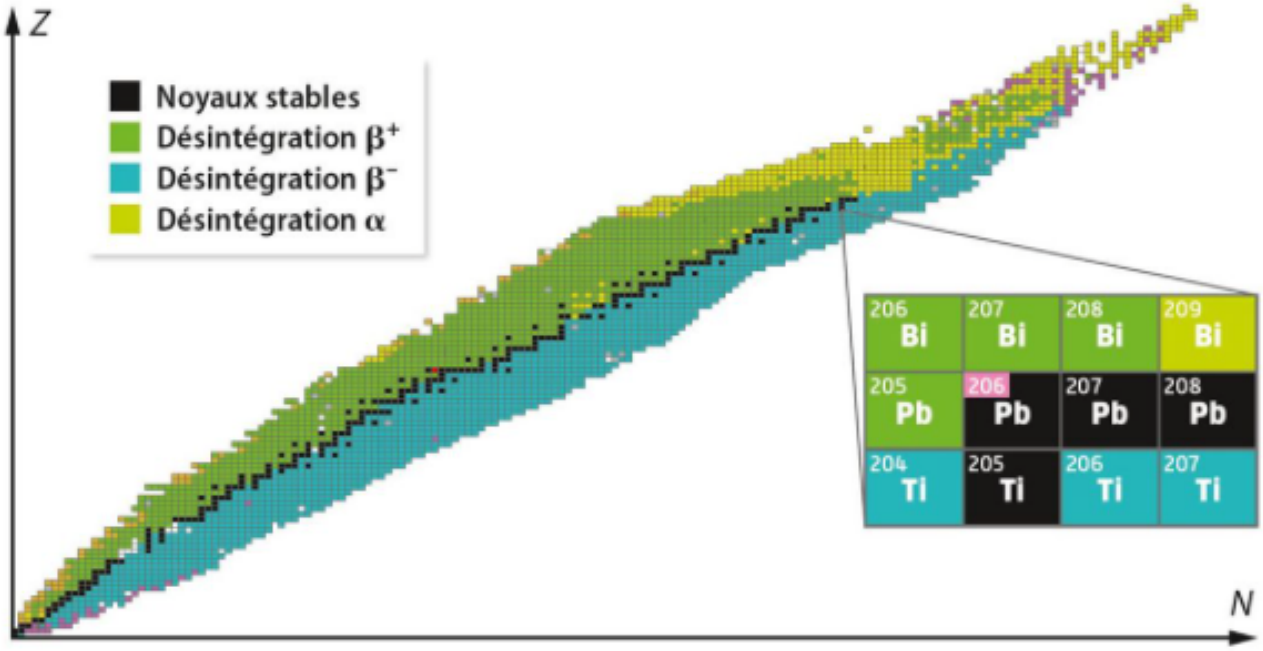

Le diagramme référence tous les noyaux connus. Chaque case correspond au noyau d'un atome. La recherche d'un isotope se fait à l'aide du nombre de neutrons *N* et du numéro atomique *Z* portés respectivement en abscisse et en ordonnée.

Document 3 : Scintigraphie ou cartographie isotopique

> Technique d'imagerie médicale fondée sur la détection des radiations émises par une substance radioactive (souvent le technétium 99) introduite dans l'organisme et présentant une affinité particulière pour un organe ou un tissu. La scintigraphie permet de déceler de nombreuses affections, touchant tant la structure que le fonctionnement des organes, et certains processus pathologiques : inflammation, infection, saignement, tumeur.

Source : article extrait de l'ouvrage *Larousse Médical*

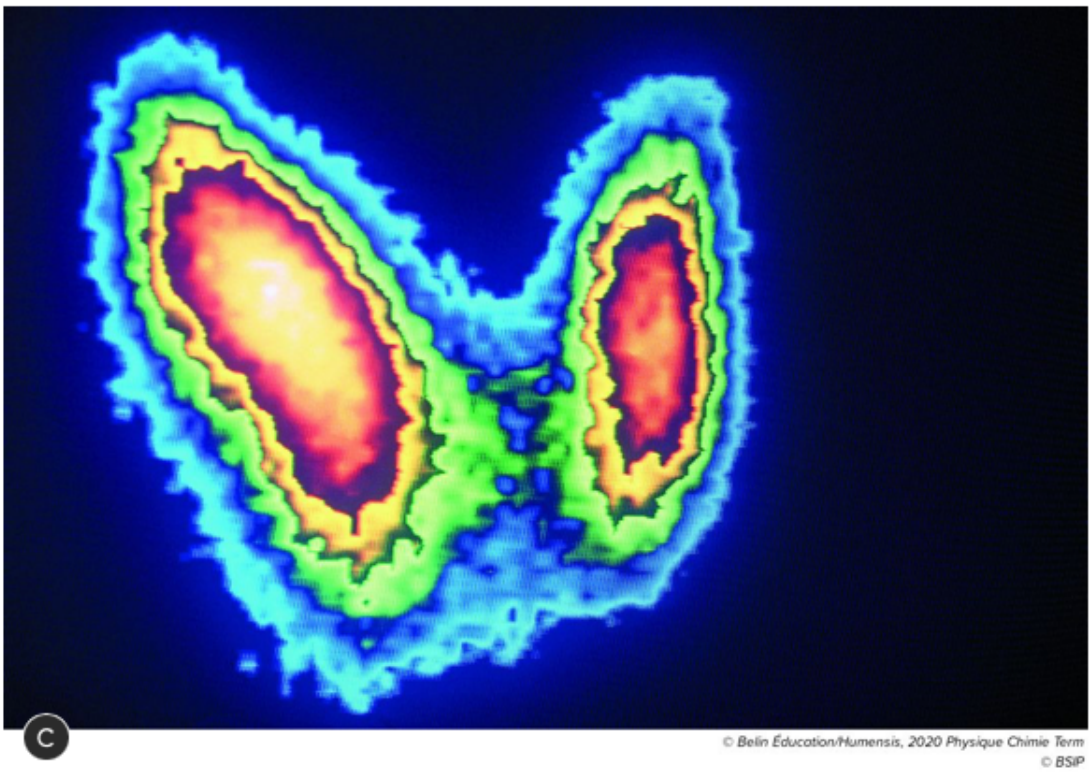

Scintigraphie d'une thyroïde normale

Document 4 : La radiothérapie par iode 131

L'iode 131 (^{131}I) est un isotope de l'iode faiblement radioactif. Il permet de compléter le traitement chirurgical des cancers thyroïdiens. Il agit en détruisant les cellules thyroïdiennes cancéreuses.

Le mécanisme d'action de l'iode 131 est le suivant : les cellules thyroïdiennes normales et les cellules tumorales intègrent immédiatement l'iode radioactif administré aux patients.

L'iode 131 agit alors comme une radiothérapie interne : ses rayonnements détruisent les cellules dans lesquelles il se trouve.

Document 5 : Les radio-isotopes des applications médicales

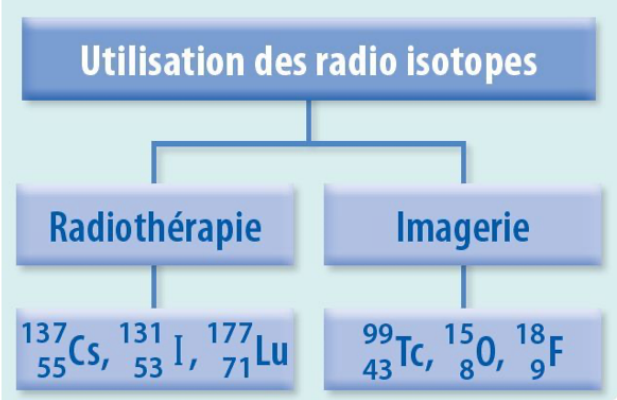

S'approprier :

1. Quel est le noyau stable le plus lourd ? (Doc 2)

.....
.....

2. Combien de noyaux sont stables, Combien d'éléments possèdent au moins un isotope stable ? (Doc 1)

.....
.....

3. Quels sont les principaux types de radioactivité ? (Doc 1)

.....
.....
.....
.....
.....
.....

4. Quel noyau est produit dans une étoile en fin de vie avant la phase explosive ? (Doc 1)

.....
.....
.....

Appel n°1 du professeur pour validation

S'approprier : *rechercher et organiser l'information*

5. A l'aide du doc.2, **qualifier** les noyaux situés sur une même ligne.

.....
.....

Réaliser : *Effectuer des procédures courantes*

Animation :
https://segree.web-labosims.org/index.html

6. A l'aide de l'animation, **donner** le symbole ${}^{A}_{Z}X$ de l'unique noyau stable de l'iode.

.....
.....
.....
.....

7. A l'aide de l'animation, **donner** la nature de la désintégration ($\alpha, \beta^{+}, ou\ \beta^{-}$) des noyaux cités dans les docs 3 et 4.

.....
.....
.....
.....
.....
.....
.....
.....

Appel n°2 du professeur pour validation

Réaliser : *Utiliser un modèle*

8. Le technétium 99 est obtenu, à l'hôpital, à partir de molybdène 99. A l'aide du diagramme (N, Z), **écrire** l'équation de désintégration de ${}^{99}_{42}Mo$ permettant d'obtenir le technétium 99 en respectant les lois de Soddy.

Les lois de Soddy indiquent que **lors d'une transformation nucléaire, le nombre de nucléons et la charge électrique sont conservées**.

Ce qui peut s'écrire ainsi : $\sum_{\substack{\text{avant}\\\text{reaction}}} A = \sum_{\substack{\text{après}\\\text{reaction}}} A$ et $\sum_{\substack{\text{avant}\\\text{reaction}}} Z = \sum_{\substack{\text{après}\\\text{reaction}}} Z$

.....
.....
.....
.....

Appel n°3 du professeur pour validation

Analyser : *Formuler des hypothèses*

9. **Déterminer** si $^{15}_{8}O$ et $^{18}_{9}F$ peuvent être choisis dans une technique d'imagerie appelée « Tomographie par Emission de Positons (TEP) ». **Justifier** votre réponse et écrire leur équation de désintégration.

.....
.....
.....
.....
.....
.....
.....
.....
.....
.....
.....
.....

Appel n°4 du professeur pour validation

Communiquer : *Présenter une démarche*

10. **Expliquer** les « zones » de radioactivité ($\alpha, \beta^{+}, ou\ \beta^{-}$) sur le diagramme (N, Z) des noyaux instables.

.....
.....
.....
.....
.....
.....
.....
.....
.....
.....
.....
.....

11. **Citer** des applications de la radioactivité dans le domaine médical.

.....
.....
.....
.....
.....
.....

Appel n°5 du professeur pour validation